1)

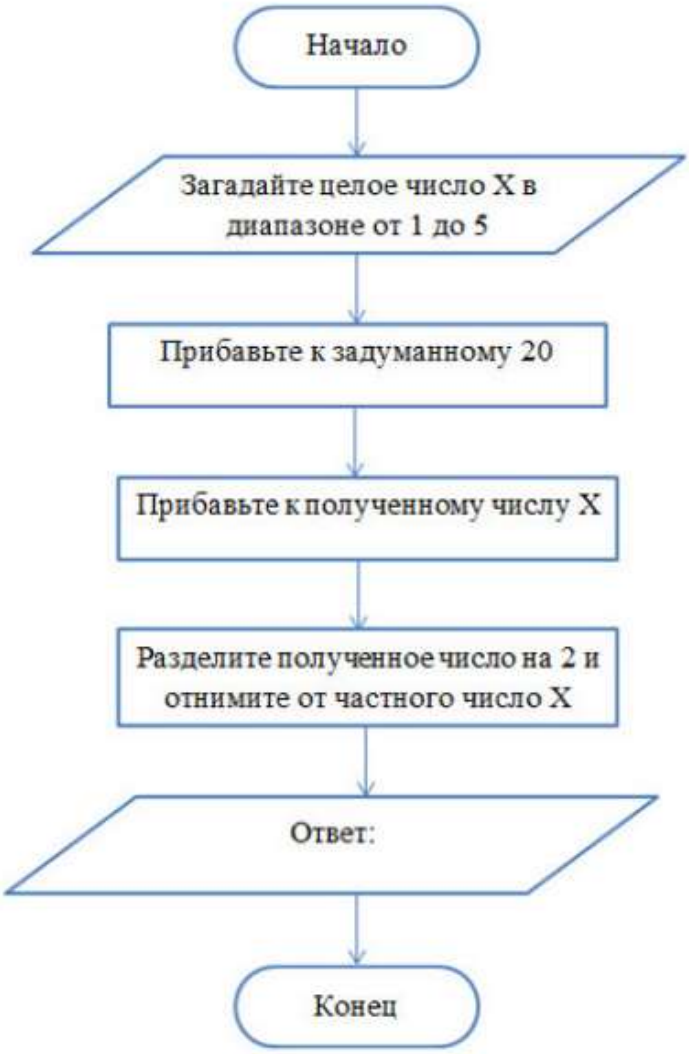

Выполните алгоритм, представленный в блок-схеме:

2)

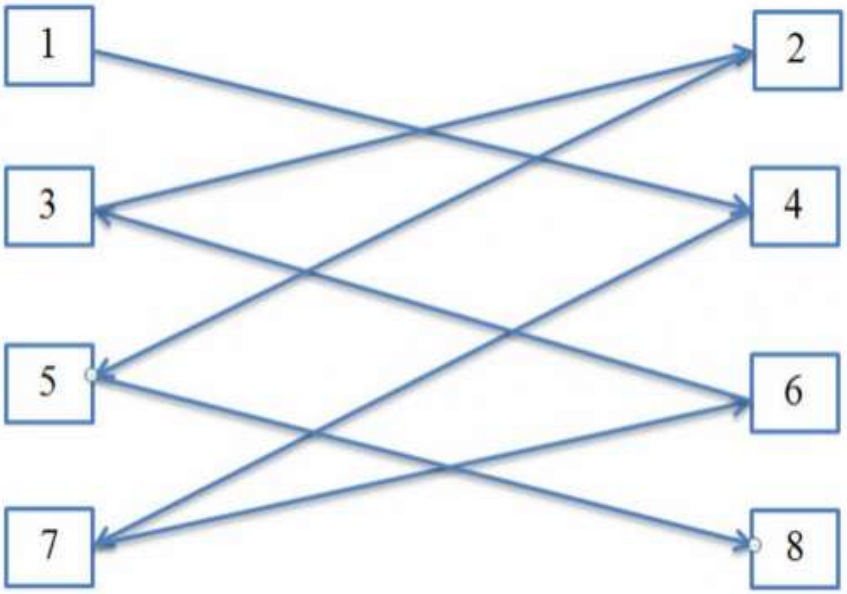

Расшифруйте и запишите пословицу по алгоритму, записанному на схеме:

Ста	но	ше	рый	вых	луч	друг	двух
1	2	3	4	5	6	7	8

3)

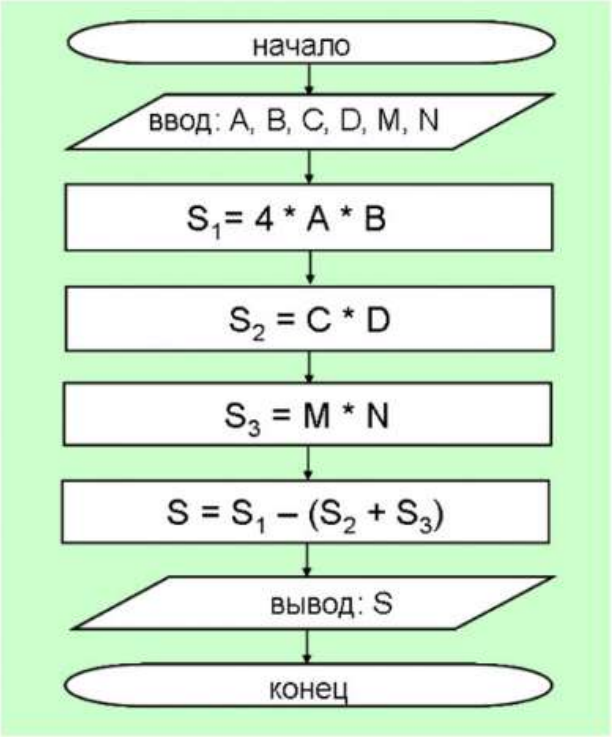

В квадратной комнате шириной A=5 м. и высотой B=2,5 м. есть окно и дверь с размерами C=1,3 м. на D=1,4 м. и M=1,3 м. на N=2 м. соответственно. По данной блок-схеме вычислите площадь стен для оклеивания обоями.

4)

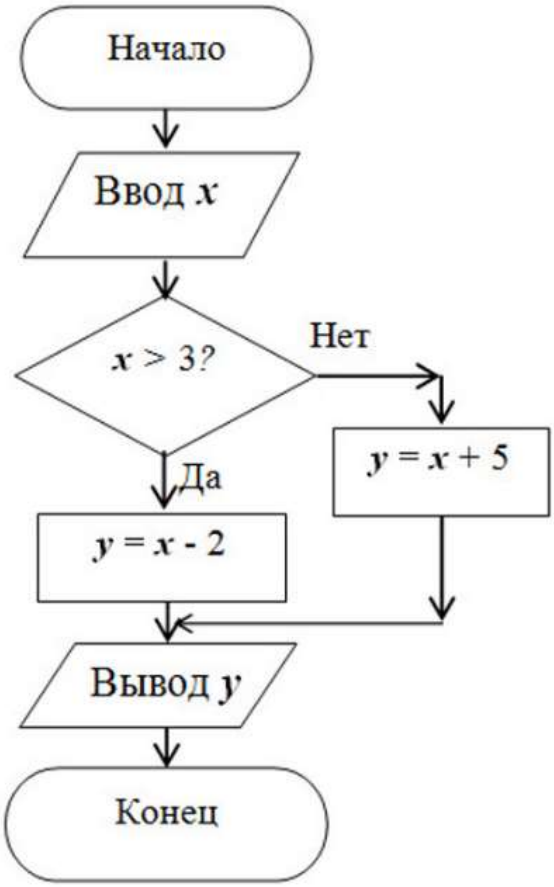

Определить результат выполнения алгоритма при x=3.

5)

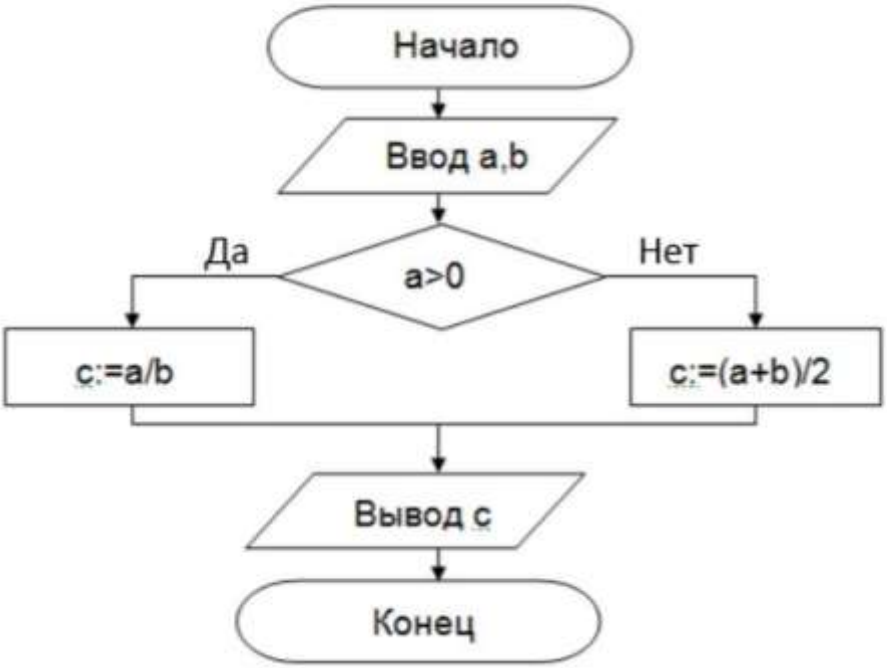

Определить результат выполнения алгоритма при a= -16 и b=2.

6)

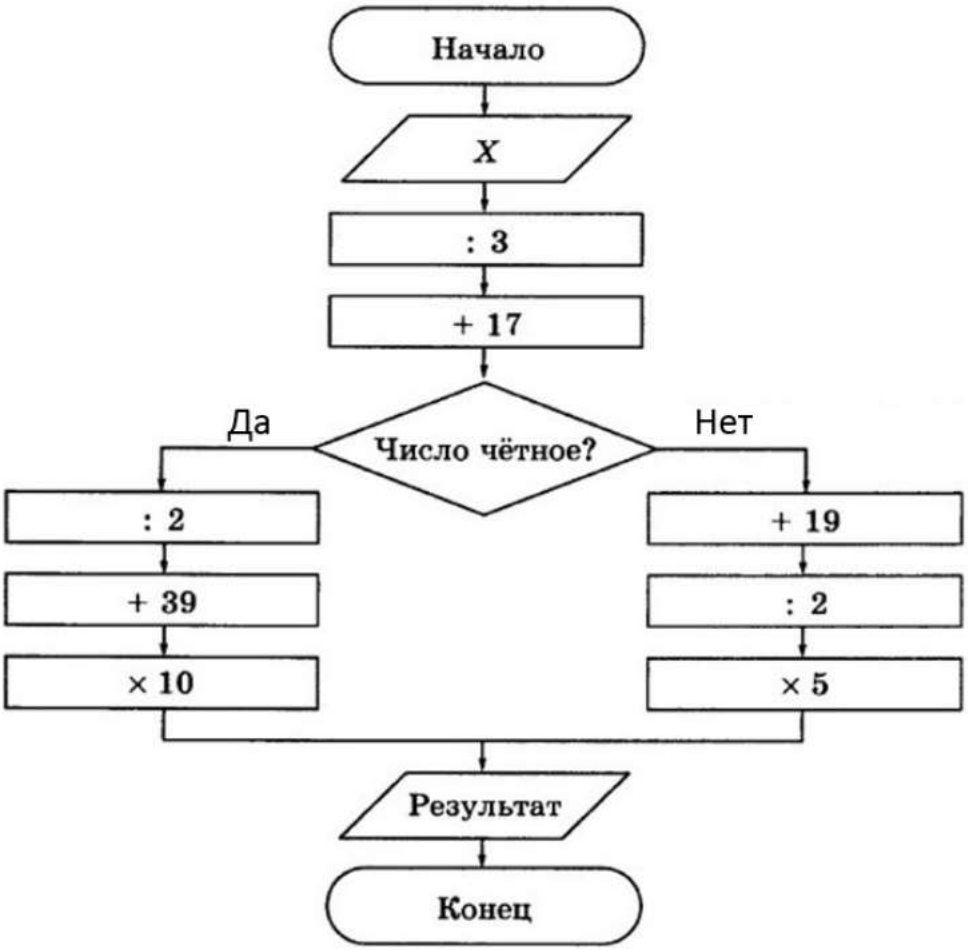

Выполните вычисления по блок-схеме, если X=9